BEM JÓZSEF
MEGYEI MATEMATIKAVERSENY
I. FORDULÓ 2016. január 12.

Tiszta versenyidő: 60 perc. Minden feladatot indoklással együtt oldj meg! A részműveletek is pontot érnek. ***Számológép használata tilos****!*

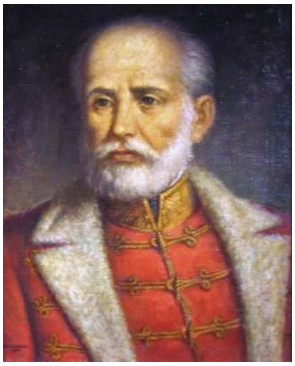

Jelszó: …….....

Terem: ……

Hely:……..

6. OSZTÁLY

1. a)

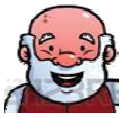

Valamikor nagyapónak is 32 foga volt. Mára már csak annyi foga van fent, mint amennyi hiányzik neki lent.
Hány foga van nagyapónak?

3	

b)

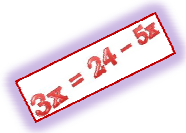

A **431, 212, 125, 8** számok közül melyeket lehet behelyettesíteni az **x** helyébe úgy, hogy a

2357 · x + 1432 - 511

kifejezés értéke páros legyen?
Indokolj, ellenőrizz!

7	

2.

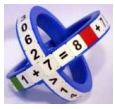

Melyik az a legkisebb szám, amelyet hozzá kell adnunk 3848-hoz, hogy olyan ötjegyű számot kapjunk, mely maradék nélkül osztható 1800-zal?

5	

3.

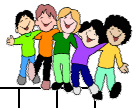

Öt gyerek életkorának összege 30 év.
Hány év múlva lesz az életkoruk összege 40 év?

5	

4. Reggel 8 órakor egy gyalogos elindult az Országos Kéktúra útvonalán. Az első órában 5 km-t haladt, a következő órában – mivel az út emelkedett – csak 3 km-t jutott előre, ezután 30 percet pihent. Az út hátralévő részén egyenletesen óránként 4 km-t haladva déli 12 órára ért a céljához.

   a) Milyen távolságra volt a gyalogos az indulási helyétől 9 órakor, 10 óra 30 perckor és 11 órakor?
   b) Milyen távolságra, és hány órakor állt meg pihenni?
   c) Milyen hosszú utat járt be?
   d) Melyik időpontban volt a gyalogos az indulási helytől 6 km, 10 km, 14 km távolságra?

   Készíts táblázatot! Számolással indokolj! (Ha akarsz, rajzolhatsz is!)

10	

5.

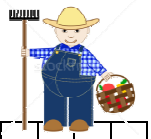

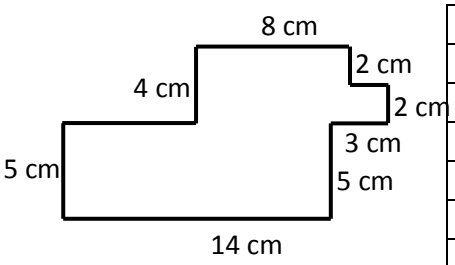

Számítsd ki a kert területét!

6	

6.

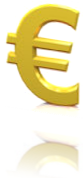

A Kukk moziban a belépőjegy ára 9 euró. Minden tízedik néző viszont ingyen mehet be a moziba.
Hány eurót-t gyűjtöttek a belépőjegyek árából tegnap, ha 99 néző ment a moziba?
Hány forintot ér ez a bevétel, ha az euró árfolyama 309 Ft?

8	

7.

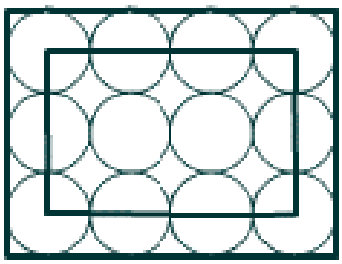

Az ábrán látható nagyobb téglalap kerülete 28 cm.
   Mekkora a kisebb téglalap kerülete?

8	